お金／並べて計算

ステップ1

なまえ

べんきょうした日　　月　　日

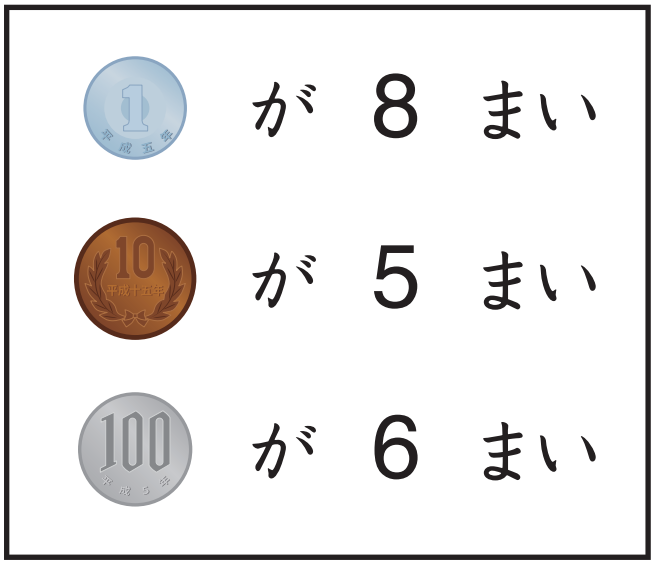

計算してみよう。

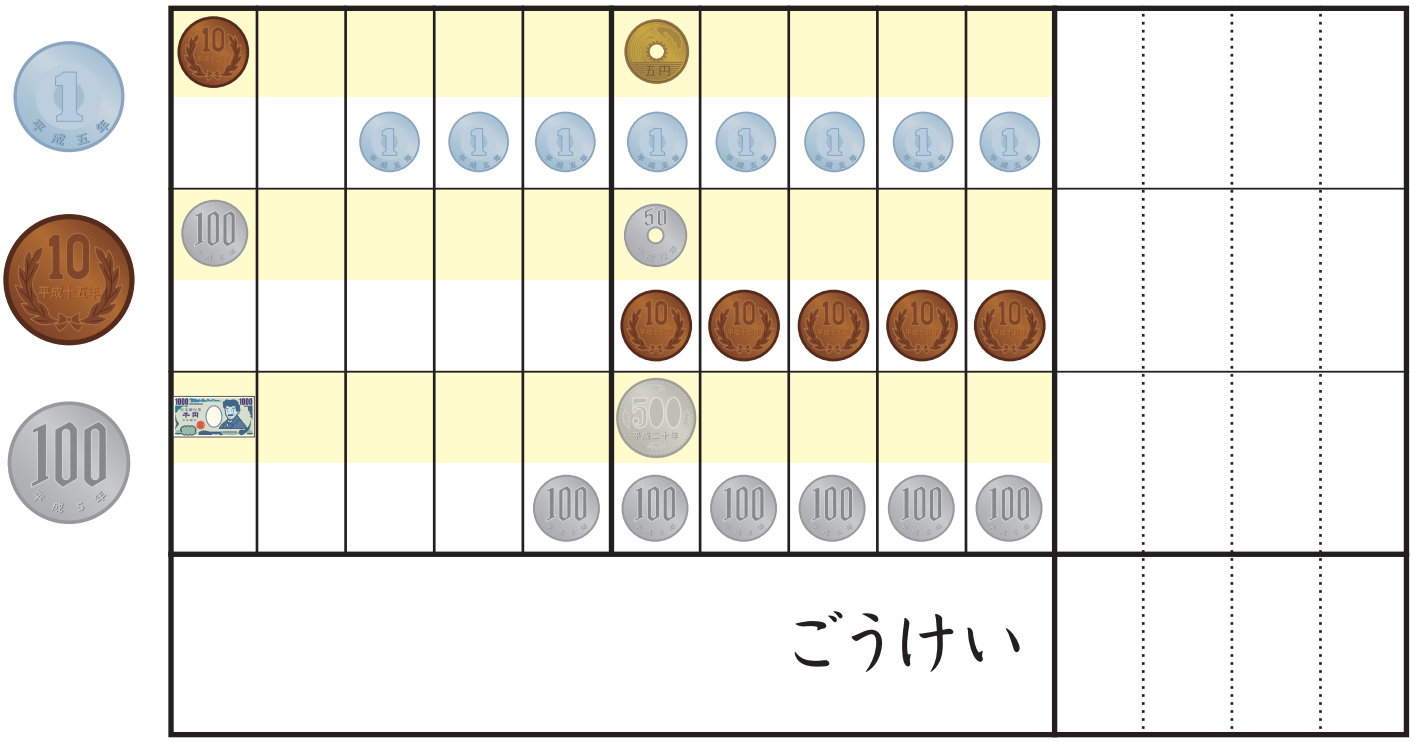

あわせていくら？