お金／並べて計算

ステップ1

なまえ

べんきょうした日　　月　　日

計算してみよう。

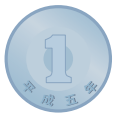
が 4 まい

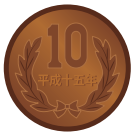

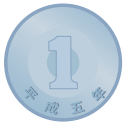

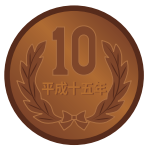

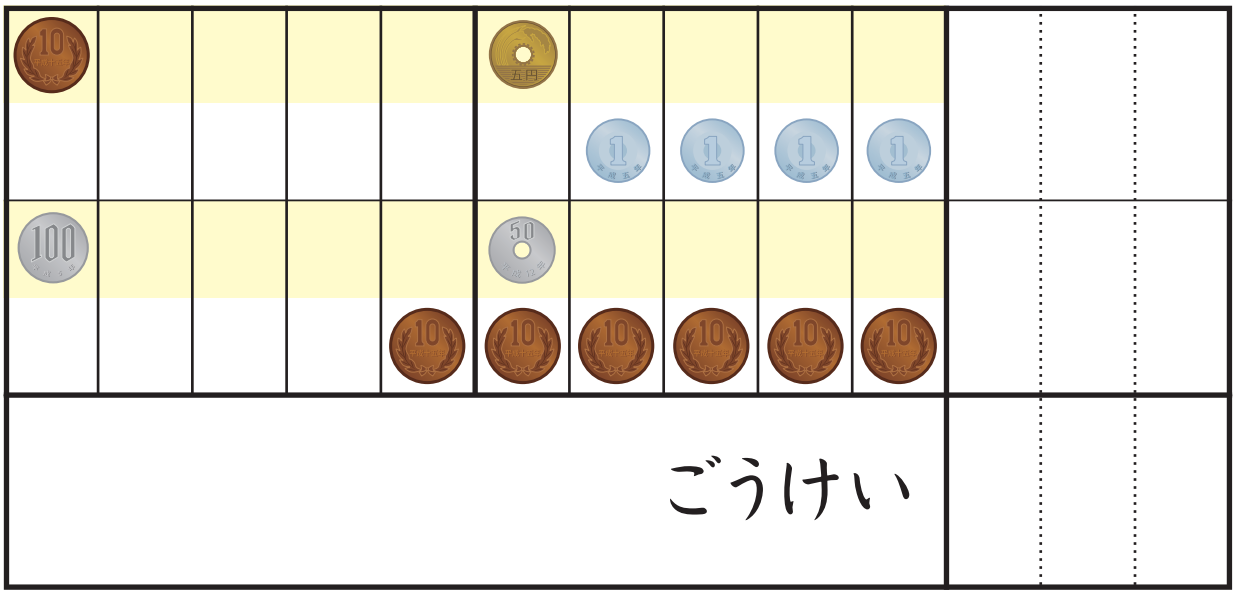

が 6 まい

あわせていくら？